月　　日　　曜日　　天気（　　）

どうぶつ しりとり あそび

スタート

たぬき

（つづけましょう）

ゴール

月　　日　　曜日　　天気（　　）

おてつだい

1　したことのあるお手つだいに〇をつけましょう。

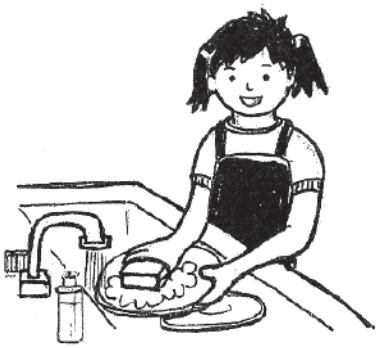

おさらをあらう（　　）

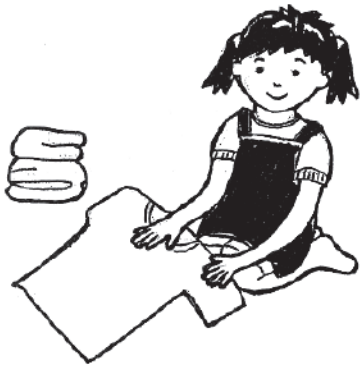

せんたくものをたたむ（　　）

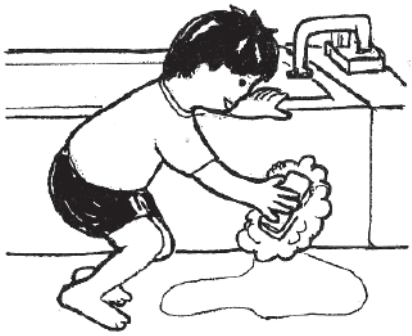

おふろをそうじする（　　）

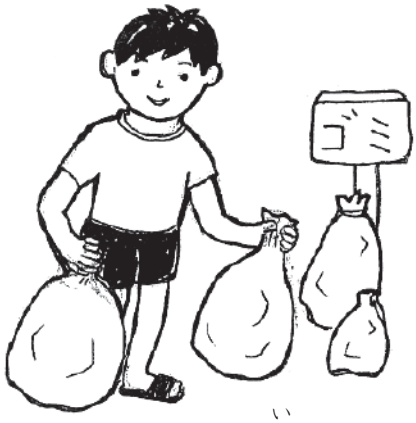

ごみをすてに行（い）く（　　）

2　夏（なつ）休みにがんばりたいお手つだいを書（か）きましょう。

月　　日　　曜日　　天気（　　）

たしざんゲーム

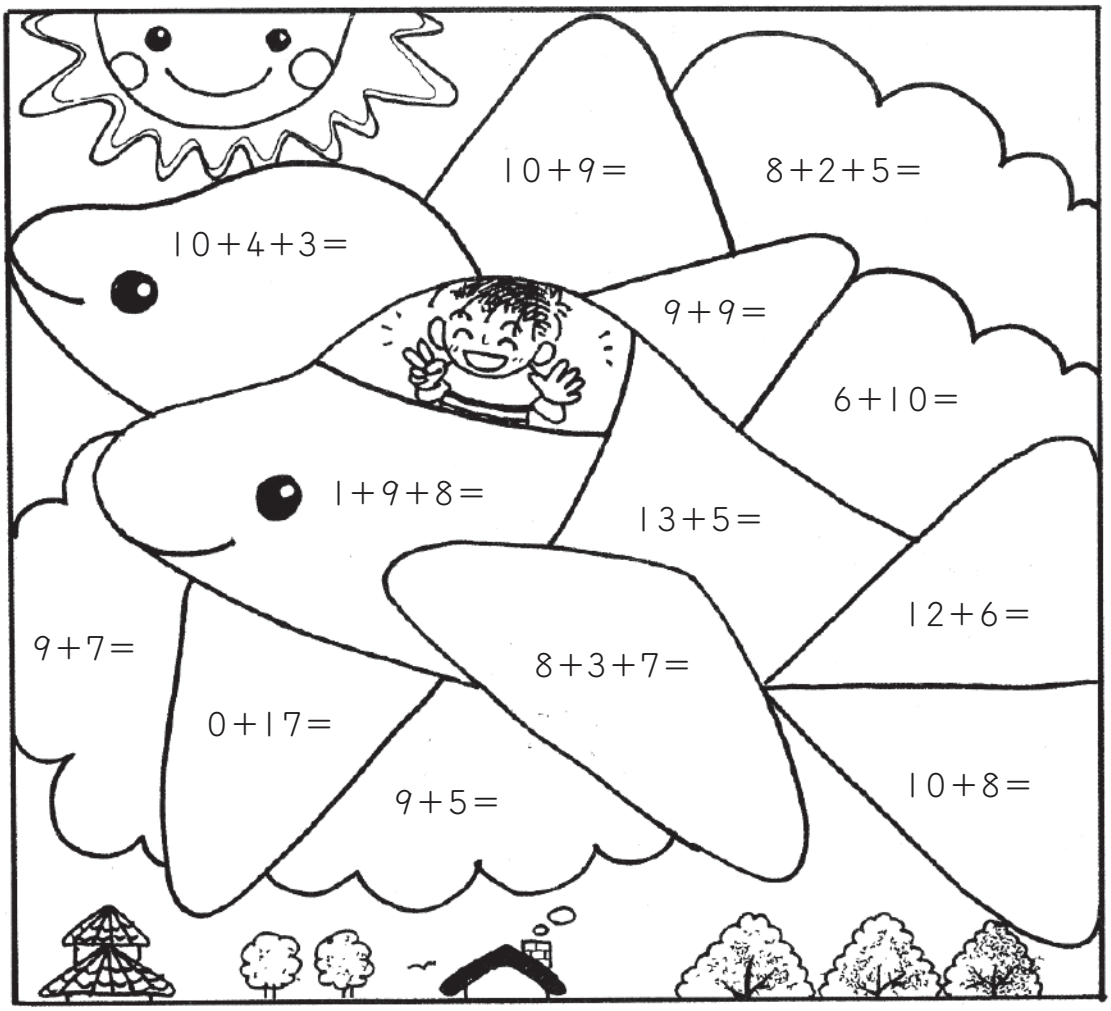

たし算の答えが１８になるところを，すきな色で，ぬりましょう。

どんな形が，出てきましたか。（　　）

月　　日　　曜日　　天気（　　）

ながさくらべ

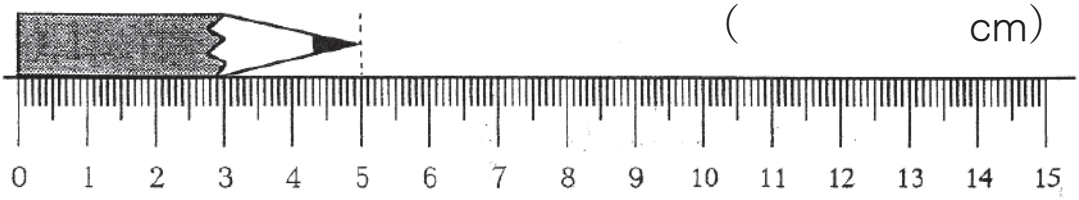

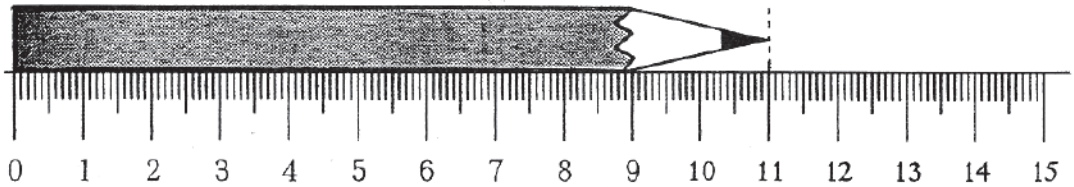

1　つぎのえんぴつの長さは　何センチメートル（cm）でしょう。

（　　cm）

（　　cm）

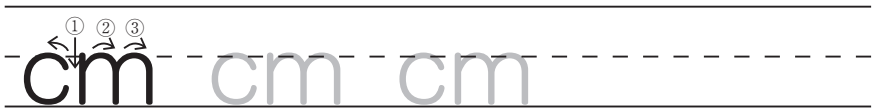

2　れんしゅうしましょう。

3　線の長さをはかりましょう。

①

（　　）

②

（　　）

③

（　　）

月　　日　　曜日　　天気（　　）

かたちしらべ

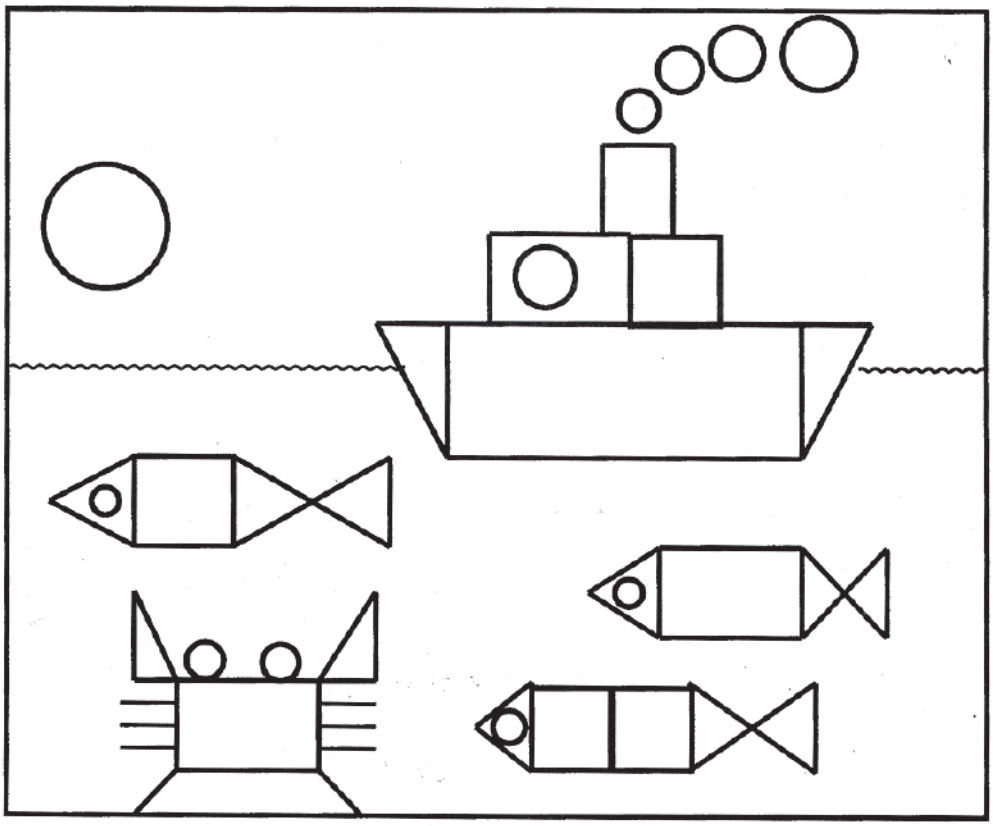

下の絵から，いろいろな形をさがしましょう。

①　正方形は赤，長方形は青，三角形は黄色，丸はみどりでぬりましょう。

それぞれ，いくつありますか。

②　正方形（　　）こ　　長方形（　　）こ

三角形（　　）こ　　丸　　（　　）こ

月　　日　　曜日　　天気（　　）

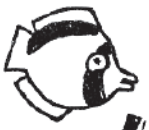

はんたいことば

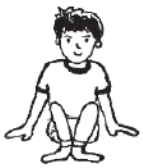

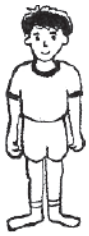

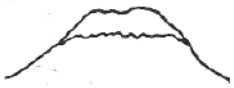

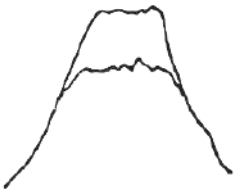

	立つ		高（たか）い

まける	おきる	あける	かるい	強（つよ）い	広（ひろ）い
↕	↕	↕	↕	↕	↕